Join Telegram : https://t.me/exercise_students

1

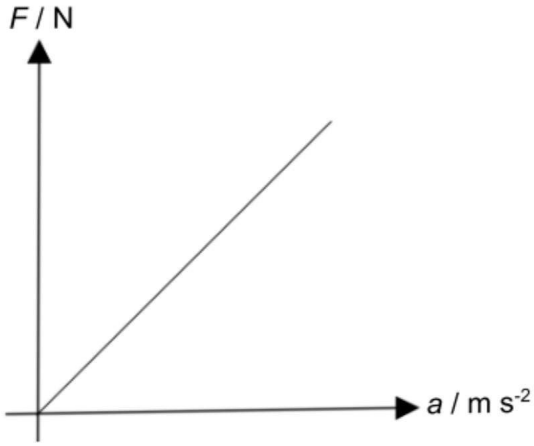

Diagram 1 *shows a graph of force, F against acceleration, a of an object.*

Rajah 1 menunjukkan graf daya, *F* melawan pecutan, *a* bagi satu objek.

Rajah 1
Diagram 1

Pernyataan manakah yang betul berkaitan graf tersebut?
Which statement is correct about the graph?

Kedah2024

A *F* berkadar terus dengan *a*
F directly proportional to a

B *F* berkadar songsang dengan *a*
F inversely proportional to a

C *a* ialah pemboleh ubah dimalarkan.
a is a constant variable

D *F* ialah pemboleh ubah dimanipulasikan
F is a manipulated variable

2

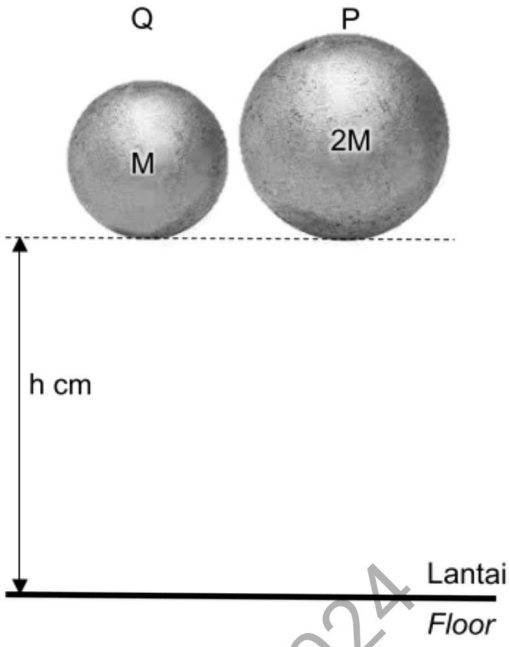

Diagram 2 shows two shot put balls P *and* Q *of masses* M *and* 2M *each at the same height,* h.

Rajah 2 menunjukkan dua biji bola lontar peluru P dan Q yang masing-masing berjisim M dan 2M pada ketinggian, h yang sama.

Rajah 2

Diagram 2

Kedah2024

Kedua-dua bola tersebut dijatuhkan serentak. Antara pernyataan berikut yang manakah adalah benar?

The two balls are dropped simultaneously. Which of the following statements is true?

A Masa yang diambil untuk mencecah lantai oleh bola Q adalah dua kali ganda bola P.
The time taken to hit the floor by ball Q *is twice of ball* P.

B Tenaga kinetik bola Q adalah sama dengan bola P semasa mencecah lantai.
The kinetic energy of ball Q *is equal to ball* P *when it hits the floor.*

C Pecutan bola Q sebelum mencecah lantai adalah sama dengan bola P.
The acceleration of ball Q *before hitting the floor is equal to ball* P.

D Halaju bola Q sebelum mencecah lantai adalah dua kali ganda bola P.
The velocity of ball Q *before hitting the floor is twice of ball* P.

3 Pemandu dan penumpang sebuah kereta dinasihatkan untuk memakai tali pinggang keledar.
The driver and passengers of a car are advised to wear seat belts.

Tujuan pemakaian tali pinggang keledar adalah untuk mengurangkan kesan negatif bagi
The purpose of wearing seat belts is to reduce the negative effect of

A daya
force

B jisim
mass

C inersia
inertia

D berat
weight

4

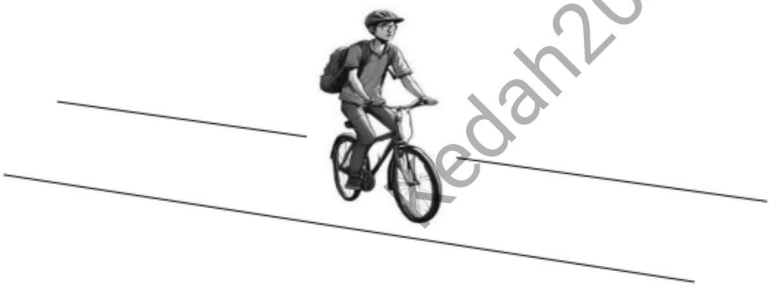

Diagram 3 shows a cyclist cycling on a road.

Rajah 3 menunjukkan seorang penunggang mengayuh basikal di atas jalan raya.

Kedah2024

Rajah 3
Diagram 3

Apakah daya yang bertindak di antara roda basikal dan jalan raya?
What is the force acting between the bicycle tyre and the road?

A Daya tujah
Thrust force

B Daya apung
Buoyant force

C Daya graviti
Gravitational force

D Daya geseran
Frictional force

5 Aktiviti yang manakah menghasilkan daya impuls yang paling besar?
Which activity produces the largest impulsive force?

A

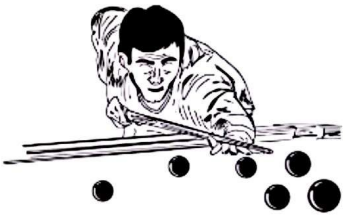

B

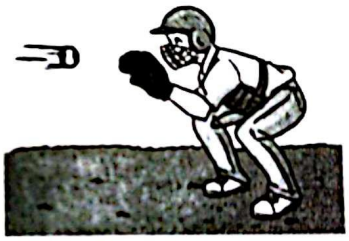

C

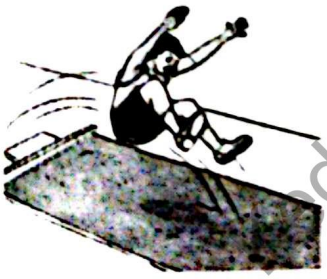

D

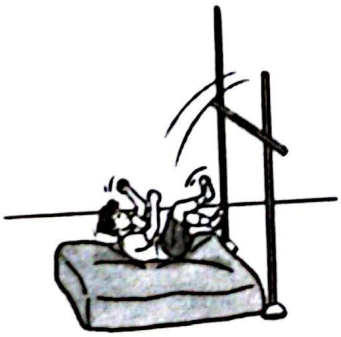

dah2024

6 Seorang angkasawan berjisim 80 kg boleh melompat 10 cm dari permukaan Bumi. Di Bulan, dia boleh melompat lebih tinggi kerana di Bulan

An astronaut of mass 80 kg *can jump* 10 cm *high off the surface of the Earth. When he is on the Moon, he can jump higher than this because on the Moon*

A jisimnya lebih rendah
his mass is smaller

B beratnya lebih tinggi
his weight is greater

C beratnya lebih kecil
his weight is smaller

D beratnya sama di Bumi
his weight is the same as on Earth

7 Menurut Hukum Kegravitian Semesta Newton, daya graviti antara dua objek adalah berkadar terus dengan

According to the Newton's Universal Law of Gravitation, the force of gravity between two objects is directly proportional to

Kedah2024

A jarak antara dua objek.
the distance between two objects.

B kuasa dua jarak antara dua objek.
the square of the distance between two objects.

C pemalar kegravitian.
the gravitational constant.

D hasil darab jisim kedua-dua objek.
the product of both masses of the objects.

8 Dua satelit sedang mengorbit Bumi dalam tempoh yang sama. Apakah kuantiti fizik yang sama bagi kedua-dua satelit itu?

Two satellites orbiting the Earth with the same period. What is the physical quantity that is the same for both satellites?

A Momentum
Momentum

B Tenaga kinetik
Kinetic energy

C Jisim satelit
Mass of satellite

D Jejari orbit
Radius of orbit

Kedah2024

9

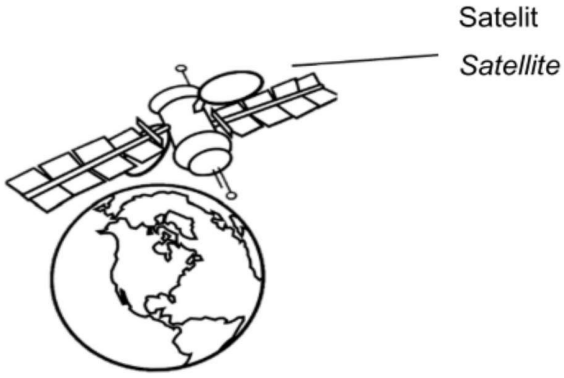

Diagram 4 shows a satellite orbiting the Earth.

Rajah 4 menunjukkan sebuah satelit sedang mengelilingi Bumi.

Rajah 4
Diagram 4

Apakah faktor yang membolehkan satelit kekal mengorbit Bumi tanpa jatuh?
What is the factor that enables a satellite to maintain orbiting the Earth without falling?

Kedah2024

A Sistem perejangan satelit menghasilkan daya tujah ke hadapan untuk mengatasi daya tarikan graviti.
The satellite's propulsion system produced forward thrust to encounter gravitational force.

B Laju linear satelit bertindak ke atas daya tarikan graviti untuk menghalangnya daripada jatuh.
The linear speed of satellite acts on the pull of gravitational force to prevent it from falling.

C Bentuk sfera satelit yang aerodinamik menghasilkan daya angkat yang menghalangnya dari jatuh.
The satellite's spherical shape creates an aerodynamic lift that prevents it from falling.

D Satelit dilengkapi dengan teknologi anti-graviti untuk menentang daya tarikan graviti.
Satellites are equipped with anti-gravity technology to oppose gravitational force.

10 Apakah yang akan berlaku kepada muatan haba bagi suatu objek apabila jisimnya meningkat?

What will happen to the heat capacity of an object when its mass increases?

A Menurun

Decreases

B Meningkat

Increases

C Tiada perubahan

No change

11

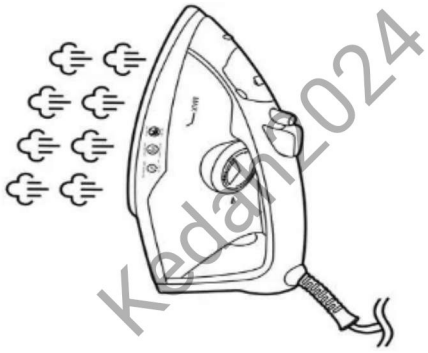

Diagram 5 *shows a steam iron labelled* 240 V, 1500 W *commonly used for ironing clothes.*

Rajah 5 menunjukkan sebuah seterika wap berlabel 240 V, 1500 W yang biasa digunakan untuk menggosok pakaian.

Kedah2024

Rajah 5

Diagram 5

Hitung masa yang diambil untuk menukarkan 500 g air pada suhu 30°C kepada stim.

Calculate the time taken to change 500 g *of water at* 30°C *into steam.*

[Muatan haba tentu air = 4200 J kg^{-1} $°C^{-1}$,

Haba pendam tentu pengewapan air = 2.26×10^6 J kg^{-1}]

[*Specific heat capacity of water* = 4200 J kg^{-1} $°C^{-1}$,

Specific latent heat of vaporization of water = 2.26×10^6 J kg^{-1}]

A 5320.83 s

B 4970.83 s

C 851.33 s

D 795.33 s

12 Isipadu satu gelembung gas yang dibebaskan dari dasar sebuah kolam akan bertambah semasa gelembung gas itu naik ke atas kerana

The volume of a gas bubble released from the bottom of a pool increases as it rises because

A suhu gelembung gas berkurang
the temperature of the gas bubble decreases

B jisim gelembung gas meningkat
the mass of the gas bubble increases

C tekanan gelembung gas berkurang
the pressure on the gas bubble decreases

D ketumpatan gelembung gas berkurang
the density of the gas bubble decreases

13

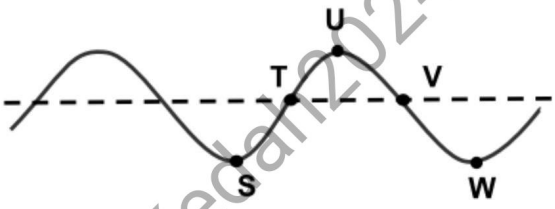

Diagram 6 *shows a wave travelling in the sea.*

Rajah 6 menunjukkan perambatan satu gelombang di laut.

Kedah2024

Rajah 6

Diagram 6

Manakah antara dua titik mewakili satu panjang gelombang?

Which two points represent one wavelength?

A S ke U
S *to* U

B T ke V
T *to* V

C T ke W
T *to* W

D S ke W
S *to* W

14

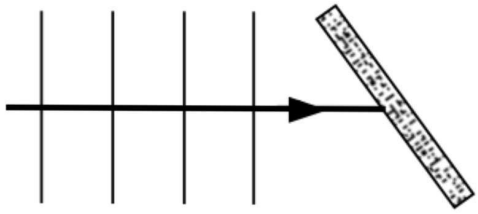

Diagram 7 shows plane wavefronts propagate towards a plane reflector in an experiment by using a ripple tank.

Rajah 7 menunjukkan muka gelombang satah merambat ke arah pemantul satah dalam suatu eksperimen menggunakan tangki riak.

Gelombang satah
Plane wave

Pemantul satah
Plane reflector

Rajah 7
Diagram 7

Pasangan manakah yang betul untuk menerangkan gelombang pantulan yang terhasil?
Which pair is correct to describe the reflected wave formed?

Kedah2024

	Frekuensi gelombang ***Frequency of the wave***	**Panjang gelombang** ***Wavelength***
A	Bertambah *Increase*	Berkurang *Decrease*
B	Berkurang *Decrease*	Sama *Same*
C	Sama *Same*	Bertambah *Increase*
D	Sama *Same*	Sama *Same*

15

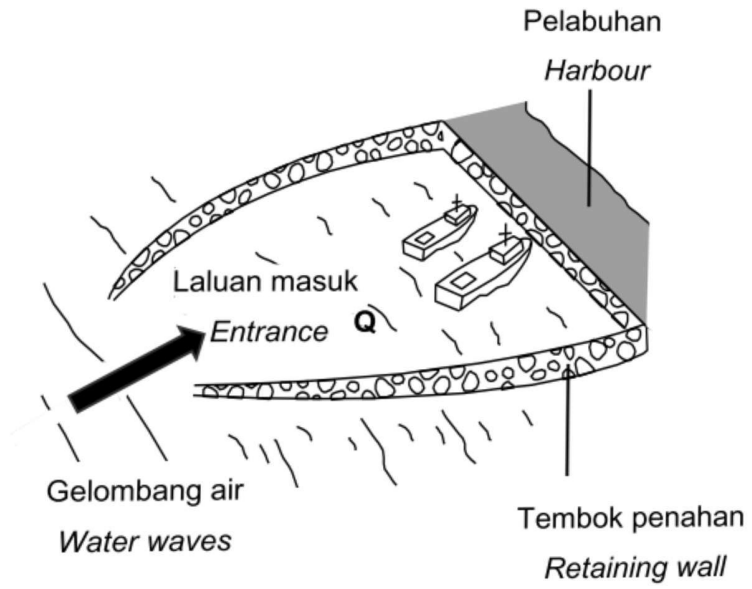

Diagram 8 shows water waves moving towards a harbour.

Rajah 8 menunjukkan gelombang air sedang menuju ke sebuah pelabuhan.

Rajah 8
Diagram 8

Kedah2024

Antara pernyataan berikut, yang manakah betul mengenai gelombang air di Q?
Which of the following statements is correct about the water waves at Q?

A Panjang gelombang bertambah
The wavelength increases

B Frekuensi berkurang
The frequency decreases

C Amplitud berkurang
The amplitude decreases

D Halaju bertambah
The velocity increases

16 Manakah antara gelombang berikut tidak boleh merambat melalui vakum?
Which of the following wave cannot propagate in vacuum?

A Gelombang radio
Radio wave

B Inframerah
Infrared

C Ultrasonik
Ultrasonic

D Sinar-X
X-ray

17 Antara yang berikut, yang manakah tidak berubah apabila sinar cahaya dibiaskan dalam medium tertentu?
Which of the following does not change when a light ray is refracted in a certain medium?

A Laju
Speed

B Arah
Direction

C Frekuensi
Frequency

D Panjang gelombang
Wavelength

Kedah2024

18 Sebuah kanta cembung mempunyai panjang fokus 10 cm. Suatu objek diletakkan 20 cm di hadapan kanta. Tentukan kedudukan imej yang dibentuk oleh kanta.

A convex lens has a focal length of 10 cm. *An object is placed* 20 cm *in front of the lens. Determine the position of the image formed by the lens.*

A 20 cm di belakang kanta
20 cm *behind the lens*

B 10 cm di belakang kanta
10 cm *behind the lens*

C 20 cm di hadapan kanta
20 cm *in front of the lens*

D 10 cm di hadapan kanta
10 cm *in front of the lens*

Kedah2024

19

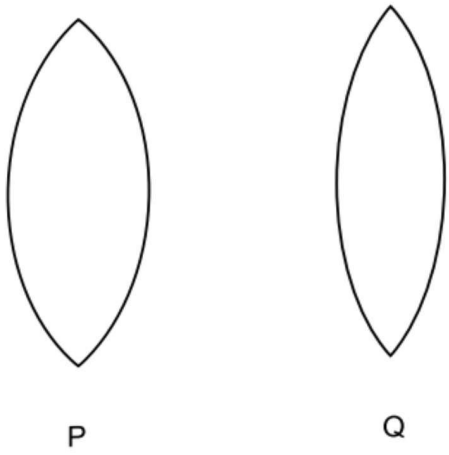

Diagram 9 shows two lenses which are used to make a telescope.

Rajah 9 menunjukkan dua buah kanta yang digunakan untuk membina sebuah teleskop.

Rajah 9
Diagram 9

Kedah2024

Pernyataan manakah yang benar tentang kedua-dua kanta ini?
Which of the following statements is correct about both lenses?

A Kanta Q lebih sesuai dijadikan kanta mata manakala kanta P lebih sesuai dijadikan kanta objek.
Lens Q is more suitable as an eyepiece while lens P is more suitable as an objective lens.

B Panjang fokus kanta P, f_P lebih rendah berbanding panjang fokus kanta Q, f_Q.
Focal length of lens P, f_P is lower than focal length of lens Q, f_Q.

C Pelarasan normal, $L > f_P + f_Q$
Normal adjustment, $L > f_P + f_Q$

D Kedua-dua kanta merupakan kanta cekung.
Both lenses are concave lenses.

20

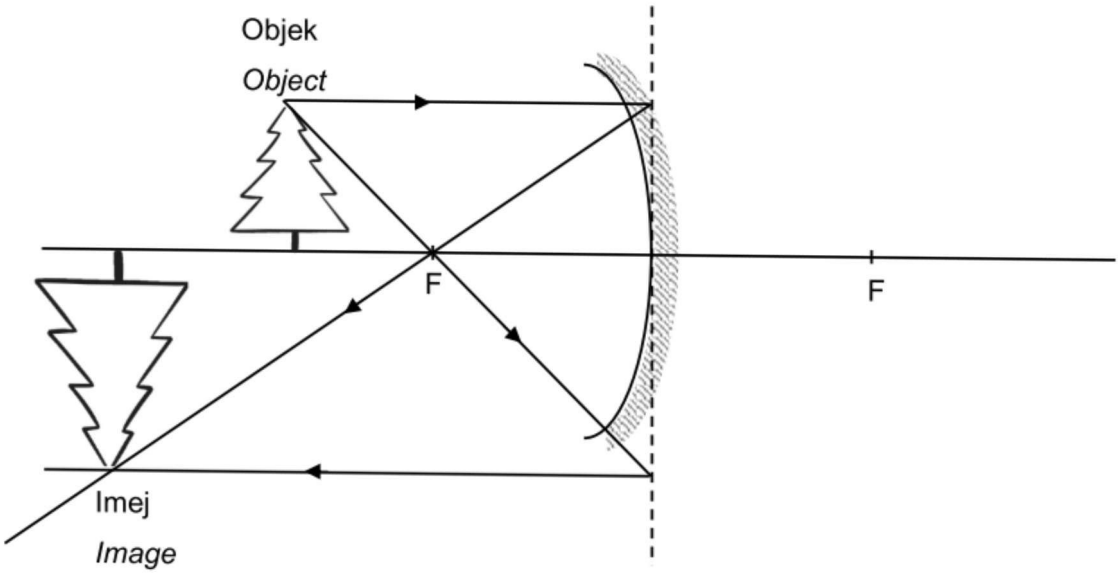

Diagram 10 *shows the formation of an image by a concave mirror.*

Rajah 10 menunjukkan pembentukan imej oleh sebuah cermin cekung.

Rajah 10

Diagram 10

Kedah2024

Sekiranya kelengkungan cermin ditambah, apakah yang akan berlaku kepada saiz imej?

If the curvature of the mirror is increased, what will happen to the size of the image?

A Bertambah

Increases

B Berkurang

Decreases

C Kekal sama

Remain the same

21

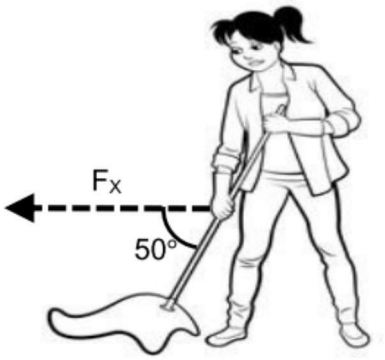

Diagram 11 *shows a worker mopping the floor.*

Rajah 11 menunjukkan seorang pekerja sedang mengemop lantai.

Rajah 11
Diagram 11

Berapakah magnitud komponen daya mengufuk, F_X jika daya tolakan pekerja pada mop itu ialah 40 N?
What is the magnitude of the horizontal force component, F_X *if the pushing force of the worker on the mop is* 40 N?

Kedah2024

A 40.0 N
B 30.6 N
C 27.3 N
D 25.7 N

22

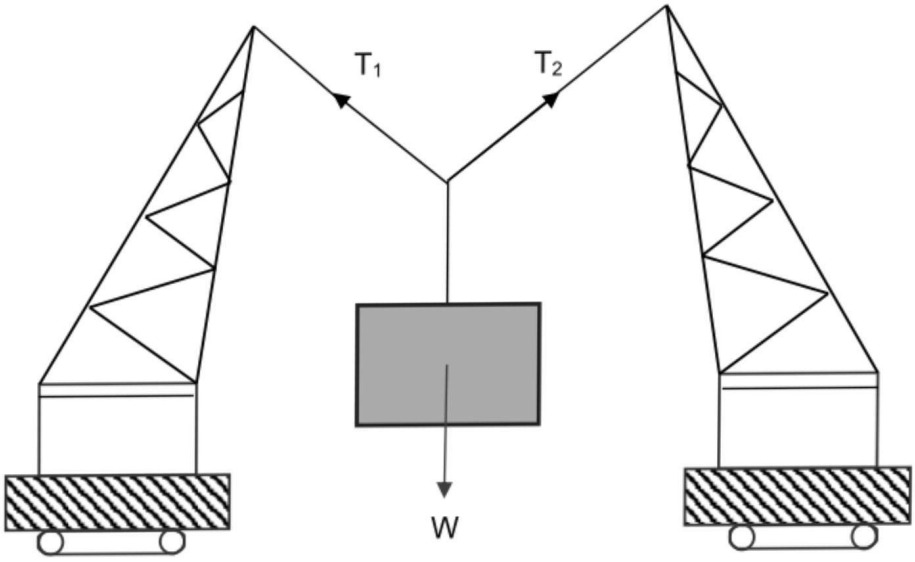

Diagram 12 shows an object hanging stationary between two cranes.

Rajah 12 menunjukkan sebuah jasad yang tergantung pegun di antara dua kren.

Rajah 12

Diagram 12

Kedah2024

Segi tiga daya manakah yang betul mewakili daya-daya yang bertindak ke atas objek itu?

Which triangles of forces correctly represents the forces acting on the object correctly?

A

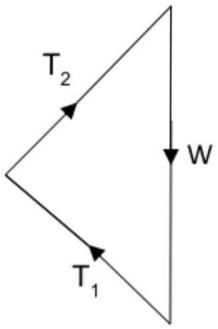

C

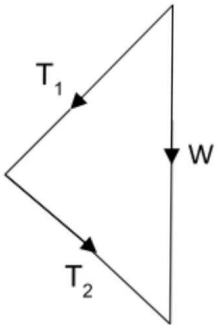

B

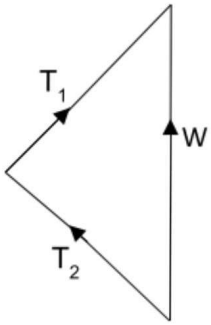

D

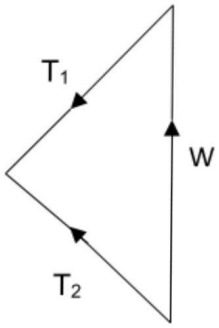

23

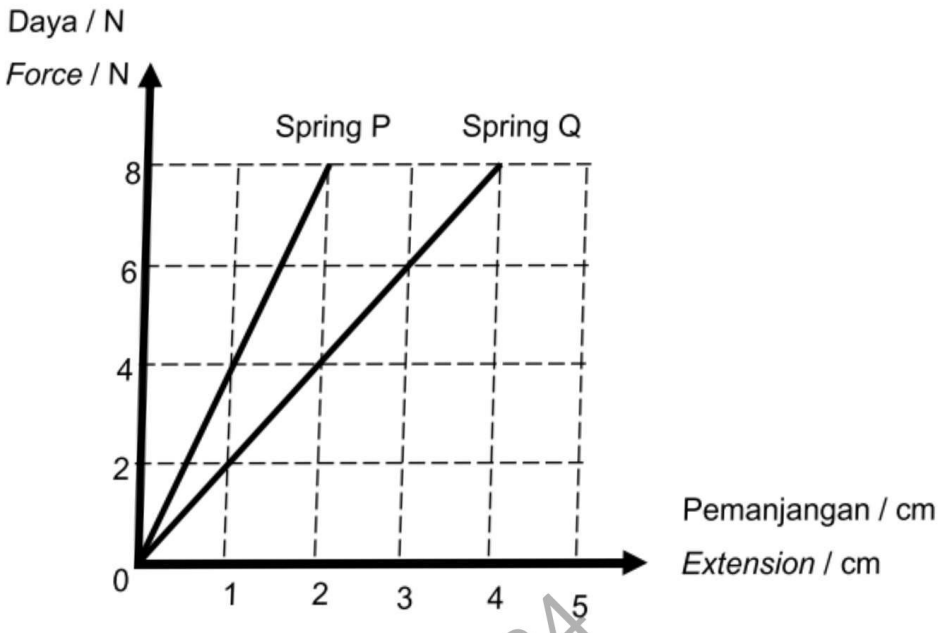

Diagram 13 *shows a graph of force against extension in an experiment to investigate spring elasticity.*

Rajah 13 menunjukkan graf daya melawan pemanjangan dalam eksperimen menyiasat kekenyalan spring.

Rajah 13

Diagram 13

Kedah2024

Perbandingan manakah yang benar bagi dua spring itu?

Which comparison is true for both springs?

I Spring P lebih keras daripada spring Q

Spring P *is stiffer than spring* Q

II Pemalar spring P lebih besar daripada spring Q

The spring constant P *is greater than spring* Q

III Kekenyalan spring Q lebih besar daripada spring P

The elasticity of the spring Q *is greater than spring* P

IV Tenaga keupayaan kenyal spring Q lebih besar daripada spring P

The elastic potential energy of spring Q *is greater than spring* P

A I dan II

I *and* II

B I,II dan III

I,II *and* III

C I,II dan IV

I,II *and* IV

D I,II,III dan IV

I,II,III *and* IV

24

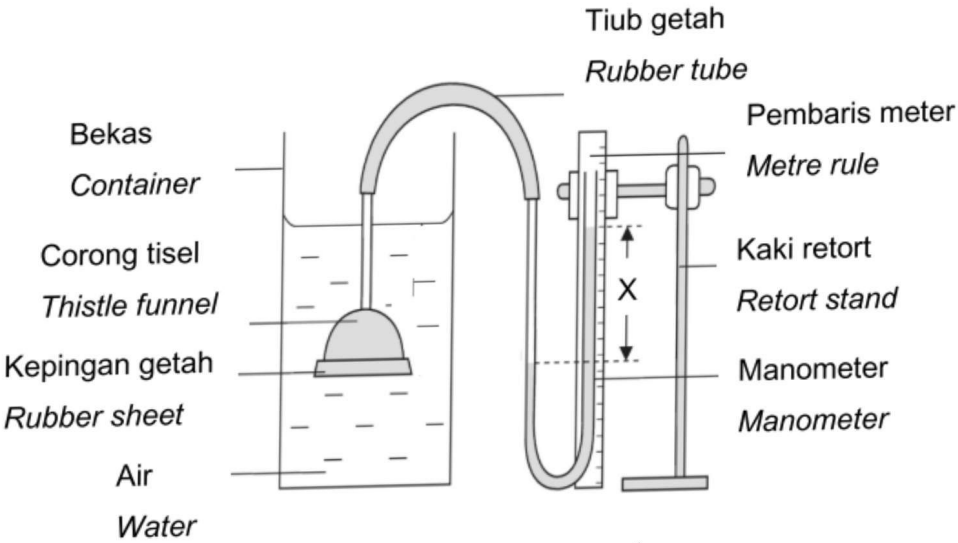

Diagram 14 shows a thistle funnel connected to a mercury manometer. When the thistle funnel is pushed into water, length of X increases.

Rajah 14 menunjukkan set radas corong tisel yang disambungkan kepada sebuah manometer merkuri. Apabila corong tisel ditolak ke dalam air, panjang X bertambah.

Rajah 14

Diagram 14

Kedah2024

Apakah kuantiti fizik yang mewakili panjang X dalam manometer itu?

What is the physical quantity that represent the length of X in the manometer?

A Kedalaman air
Depth of water

B Tekanan atmosfera
Atmospheric pressure

C Tekanan air
Water pressure

D Ketumpatan air
Density of water

25

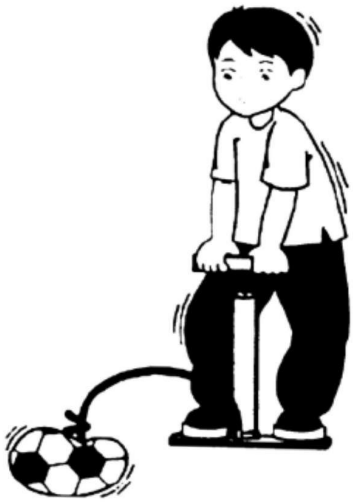

Diagram 15 *shows a boy pumping a ball.*

Rajah 15 menunjukkan seorang budak lelaki sedang mengepam sebiji bola.

Rajah 15
Diagram 15

Kedah2024

Tekanan gas bola itu wujud kerana molekul gas
Gas pressure of the ball exists because the gas molecules

A bergerak secara rawak dan bebas.
move randomly and freely.

B bergerak pada halaju yang sama.
move at the same velocity.

C berlanggar dengan dinding bekas menghasilkan perubahan momentum.
collide with the wall of the container producing change of momentum.

D berlanggar dengan dinding bekas menghasilkan daya per unit luas.
collide with the wall of the container producing force per unit area.

26

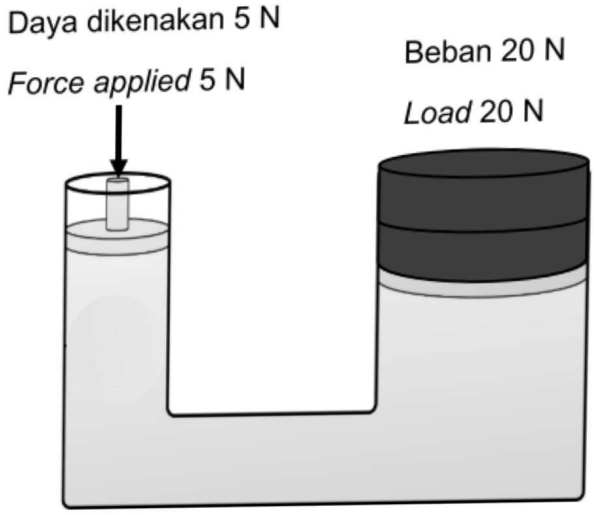

Diagram 16 *shows a simple hydraulic system.*

Rajah 16 menunjukkan sebuah sistem hidraulik ringkas.

Rajah 16

Diagram 16

Kedah2024

Jika luas omboh kecil ialah 1.5 cm^2, berapakah jejari bagi omboh besar yang diperlukan untuk sistem hidraulik itu?

If the area of the small piston is 1.5 cm^2, *what is radius of the large piston that is required for the hydraulic system?*

A 0.50 cm

B 1.38 cm

C 3.76 cm

D 6.00 cm

27

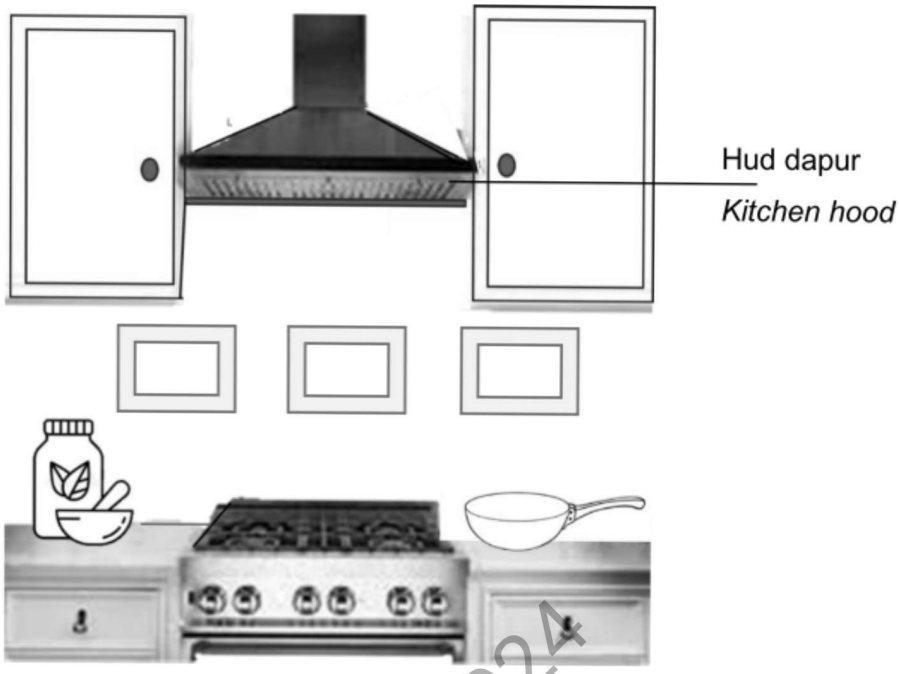

Diagram 17 shows a kitchen hood.

Rajah 17 menunjukkan sebuah hud dapur.

Rajah 17

Diagram 17

Kedah2024

Apakah prinsip fizik yang terlibat bagi penggunaan peralatan tersebut?

What is the physics principle involved in the use of the appliance?

A Prinsip Pascal

Pascal principle

B Prinsip Bernoulli

Bernoulli's principle

C Prinsip Archimedes

Archimedes' principle

D Prinsip Keabadian Tenaga

Principle of Conservation of Energy

28

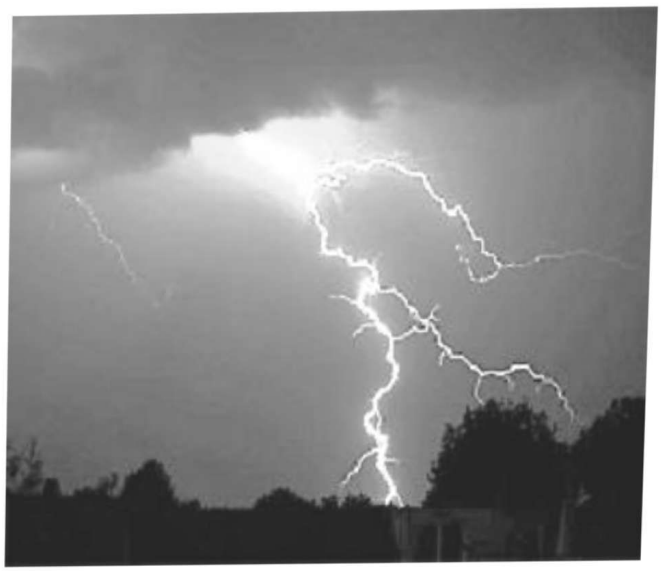

Diagram 18 *shows the phenomenon of lightning.*

Rajah 18 menunjukkan fenomena kilat.

Rajah 18

Diagram 18

Kedah2024

Kilat berlaku apabila

Lightning happens when

A cas-cas dalam titisan air hujan bergeser di antara satu sama lain.

the charges in rainwater droplets shift against each other.

B terdapat pergerakan cas positif dari Matahari ke permukaan Bumi.

there is a movement of positive charges from the Sun to the surface of the Earth.

C berlaku permisahan cas positif dan negatif dalam aliran udara yang bergerak ke bawah.

there is a separation of positive and negative charges in the air current moving downward.

D cas negatif di bahagian bawah awan tertarik kepada cas positif di permukaan Bumi.

the negative charges in the bottom of the cloud are attracted to the positive charges at the surface of the Earth.

29

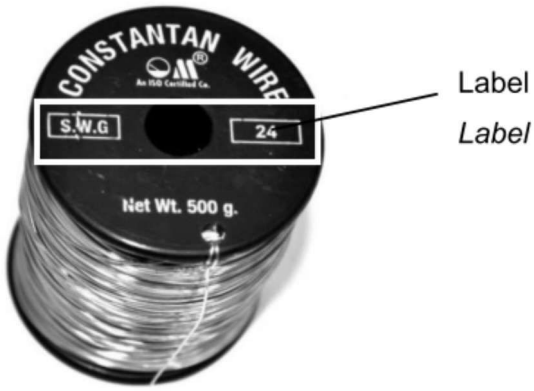

Diagram 19 *shows a coil of constantan wire.*

Rajah 19 menunjukkan satu gegelung dawai konstantan.

Rajah 19
Diagram 19

Apakah kuantiti fizik yang mewakili nilai pada label seperti yang ditunjukkan dalam Rajah 19?
What physical quantity represents the value on label as shown in Diagram 19*?*

Kedah2024

A Panjang dawai
Length of wire

B Ketebalan dawai
Thickness of wire

C Rintangan dawai
Resistance of wire

D Bahan dawai
Material of wire

30 Voltmeter manakah yang menunjukkan bacaan daya gerak elektrik?

Which voltmeter shows reading of electromotive force?

A

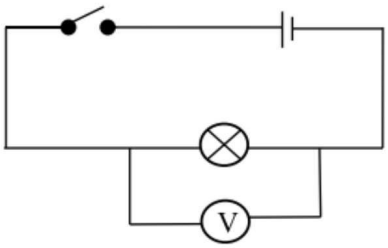

C

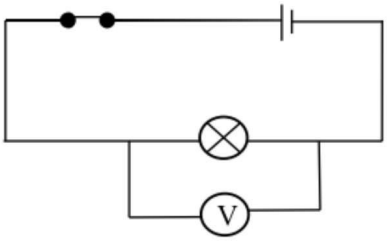

B

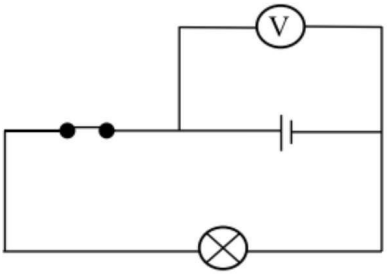

D

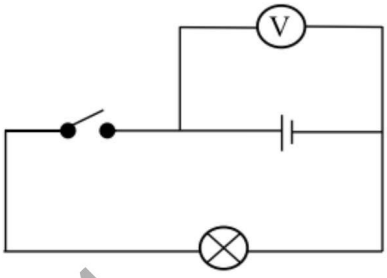

Kedah2024

31 Apakah yang dimaksudkan dengan 100 W?

What is the meaning of 100 W*?*

A 100 J tenaga elektrik dilesapkan dalam 1 saat.

100 J *of electrical energy dissipated in* 1 second.

B 100 C cas elektrik mengalir dalam 1 saat.

100 C *of electrical charge flow in* 1 second.

C 100 V voltan dibekalkan dalam 1 saat.

100 V *voltage supplied in* 1 second.

D 100 Ω rintangan bertindak dalam 1 saat.

100 Ω *resistance acted in* 1 second.

32

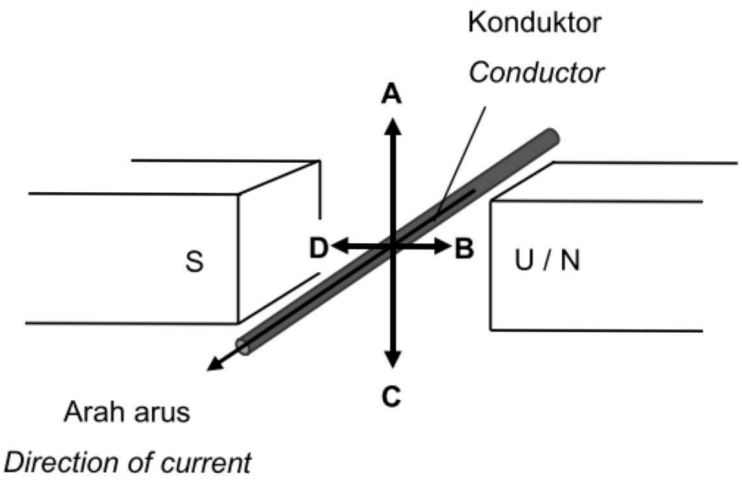

Diagram 20 shows a current-carrying conductor between the poles of a pair of permanent magnets. What is the direction of the force on the conductor?

Rajah 20 menunjukkan satu konduktor pembawa arus berada di antara kutub-kutub sepasang magnet kekal. Apakah arah daya pada konduktor itu?

Rajah 20

Diagram 20

Kedah2024

33

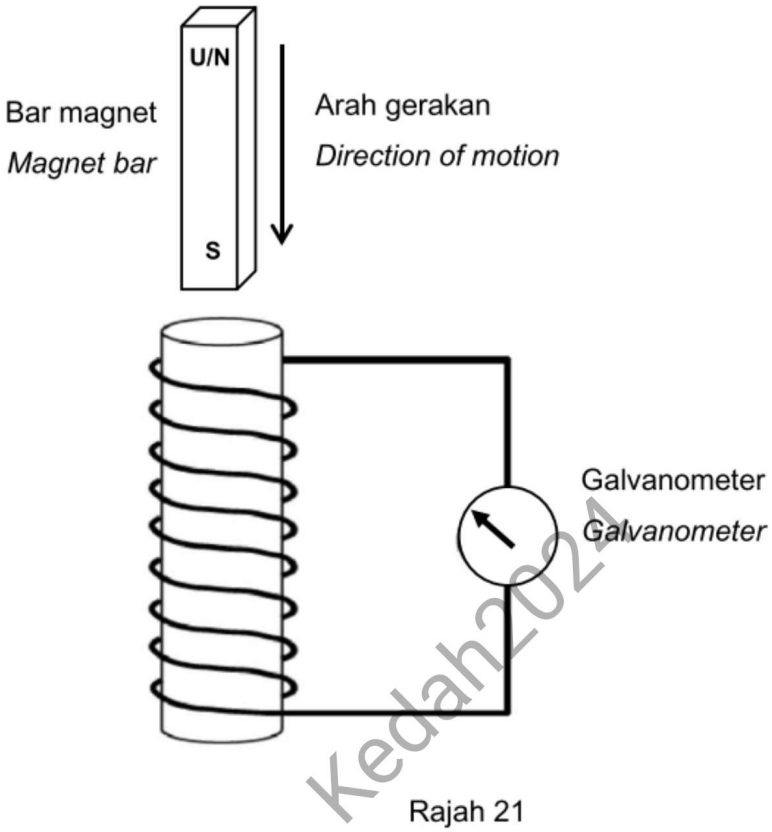

Diagram 21 shows a bar magnet released from a height into a solenoid which is connected to a galvanometer.

Rajah 21 menunjukkan sebuah magnet bar dilepaskan dari satu ketinggian ke dalam solenoid yang disambungkan ke galvanometer.

Kedah2021

Rajah 21

Diagram 21

Tindakan manakah yang akan menambah pesongan jarum galvanometer?

Which of the actions will increase the deflection of the galvanometer pointer?

A Menukarkan bar magnet dengan magnet yang lebih kecil.
Change the bar magnet to a smaller magnet.

B Mengurangkan ketinggian magnet bar dilepaskan.
Decreasing the height of the bar magnet released.

C Menyongsangkan kekutuban magnet bar.
Reversing the polarity of the bar magnet.

D Menambahkan bilangan magnet bar.
Increasing the number of bar magnet.

34 Transformer digunakan dalam penghantaran kuasa elektrik untuk mengurangkan kehilangan tenaga dengan

Transformer is used in transmission of electricity to reduce energy loss by

A menggunakan besi sebagai teras.
using iron as a core.

B menggunakan teras besi berlamina.
using laminated iron core.

C menggunakan dawai nikrom.
using nichrome wire.

D menggunakan dawai nipis.
using thin wire.

Kedah2024

35

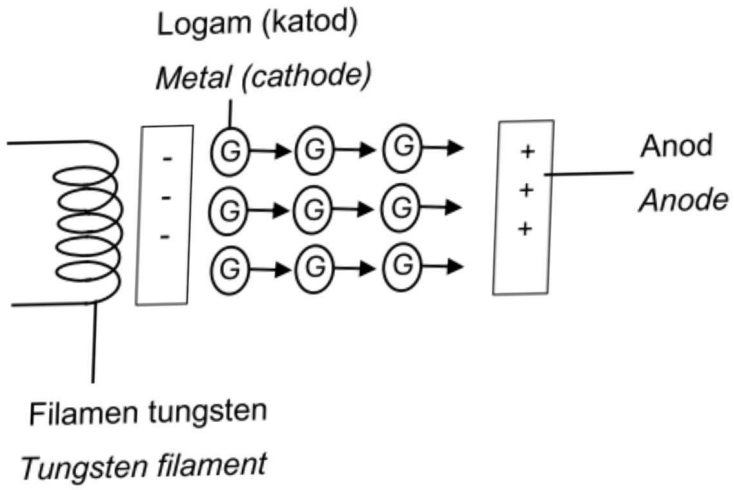

Diagram 22 shows a metal (cathode) heated at a high temperature.

Rajah 22 menunjukkan logam (katod) yang dipanaskan pada suhu tinggi.

Rajah 22
Diagram 22

Zarah G terlepas daripada permukaan logam.
Particles G escape from the metal surface.

Apakah zarah G dan proses yang terlibat?
What are the particles G and the process involved?

Kedah2024

	Zarah G	Proses
A	Proton *Proton*	Pancaran termion *Thermionic emission*
B	Elektron *Electron*	Pengionan *Ionisation*
C	Proton *Proton*	Pengionan *Ionisation*
D	Elektron *Electron*	*Pancaran termion* *Thermionic emission*

36

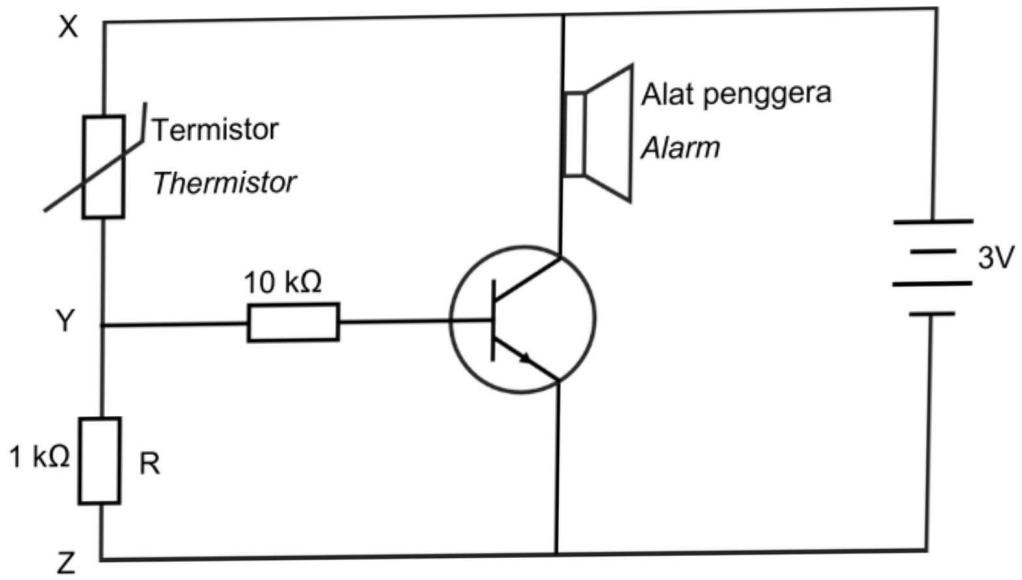

Diagram 23 shows a simple circuit of a fire alarm.

Rajah 23 menunjukkan sebuah litar ringkas bagi penggera kebakaran.

Rajah 23

Diagram 23

Kedah2024

Apakah fungsi termistor di dalam litar ini?

What is the function of thermistor in the circuit?

A Untuk mengesan perubahan suhu dan mengawal operasi transistor.

To detect changes in temperature and control the transistor's operation.

B Sebagai penebat haba untuk mengelakkan transistor lampau panas.

As a heat insulator to prevent overheating of the transistor.

C Untuk meningkatkan rintangan apabila kecerahan bertambah.

To increase the resistance when brightness increase.

D Untuk menguatkan isyarat yang melalui transistor.

To amplify the signals passing through the transistor.

37

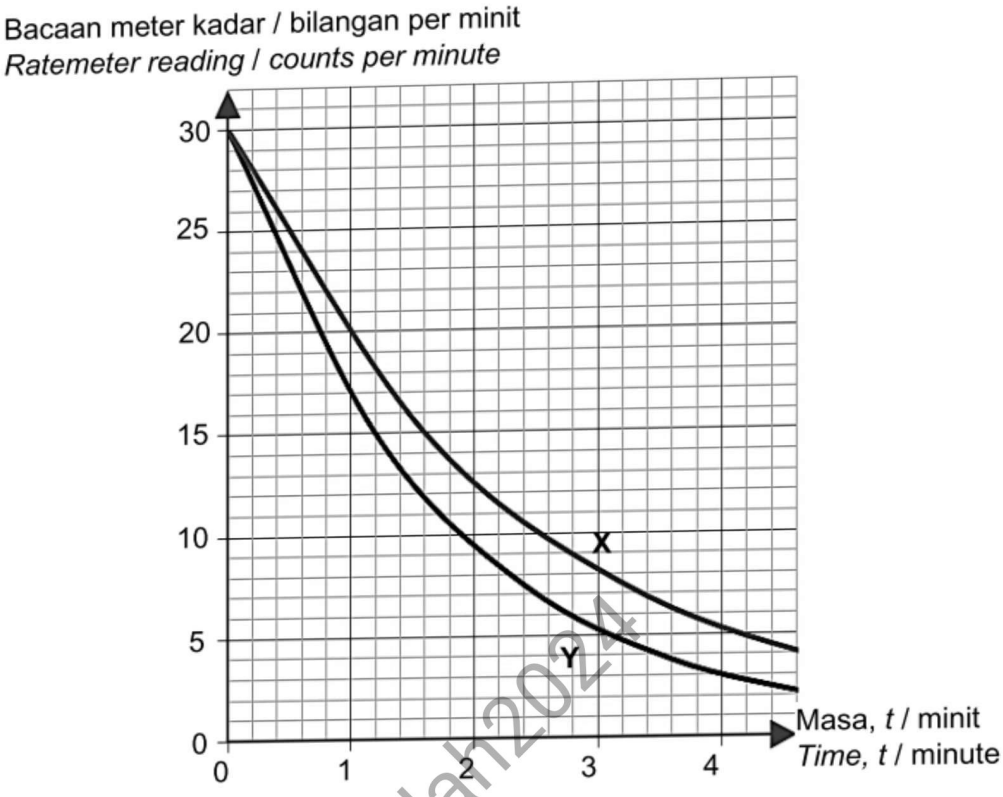

Diagram 24 shows the decay graphs of two different radioactive sources.

Rajah 24 menunjukkan graf reputan bagi dua sumber radioaktif yang berlainan.

Rajah 24

Diagram 24

Kedah2024

Pernyataan manakah yang benar tentang kedua-dua graf ini?

Which of the following statements is correct about both graphs?

A Separuh hayat sumber radioaktif Y ialah 1.5 minit.

The half-life of radioactive source Y *is* 1.5 minutes.

B Kadar pereputan sumber radioaktif X lebih besar.

The decay rate of radioactive source X *is bigger*

C Separuh hayat sumber radioaktif X lebih kecil.

The half-life of radioactive source X *is smaller.*

D Kadar pereputan sumber radioaktif Y lebih besar.

The decay rate of radioactive source Y *is bigger.*

38

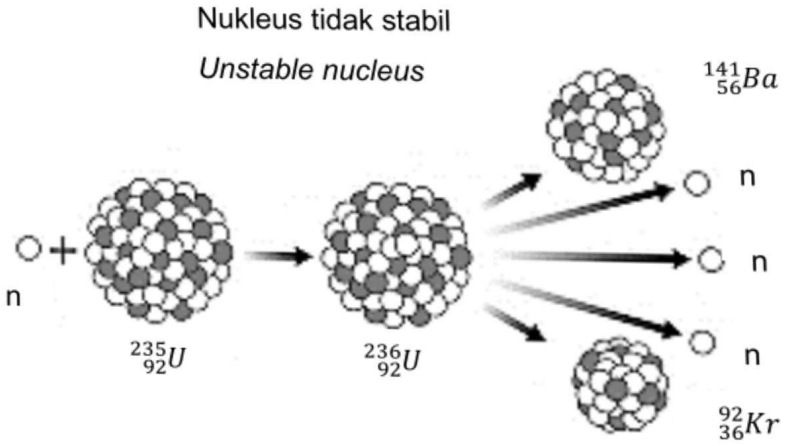

Rajah 25 menunjukkan satu proses pembelahan nukleus bagi atom Uranium-235 yang menghasilkan nukleus atom Kripton- 92 dan Barium-141 serta tenaga nuklear.
Jadual 1 menunjukkan jisim bagi neutron dan nukleus atom yang terlibat.
Diagram 25 *shows a nuclear fission process for the* Uranium-235 *atom that produces the nucleus of the* Krypton-92 *and* Barium-141 *atoms as well as nuclear energy.*
Table 1 *shows the mass of the neutron and nucleus of the atom involved.*

Rajah 25
Diagram 25

Kedah2024

Nukleus atom ***Atomic nucleus***	**Jisim / u.j.a** ***Mass / a.m.u***
Neutron	1.00867
Uranium-235	235.04392
Kripton-92	91.92611
Barium-141	140.91441

Jadual 1
Table 1

Hitung tenaga nuklear yang dibebaskan dalam proses ini.
[1 u.j.a = 1.66×10^{-27} kg]
Calculate amount of nuclear energy released in this process.
[1 a.m.u = 1.66×10^{-27} kg]

A 9.27×10^{36} J

B 1.98×10^{17} J

C 3.23×10^{-10} J

D 2.78×10^{-11} J

39 Pernyataan manakah yang benar tentang spektrum selanjar?
Which is the correct statement about continuous spectrum?

A Tiada jurang pemisahan di antara setiap jenis warna cahaya di spektrum selanjar.
There is no separation gap between each colour in the continuous spectrum.

B Spektrum selanjar merupakan koleksi garis-garis berwarna dengan panjang gelombang dan frekuensi yang unik.
A continuous spectrum is a series of coloured lines with unique wavelengths and frequencies.

C Spektrum selanjar boleh digunakan sebagai penunjuk bagi mengenal pasti kewujudan sesuatu unsur.
Continuous spectrum can be used to identify the presence of an element.

D Spektrum selanjar dihasilkan oleh atom yang teruja.
The continuous spectrum produced by an excited atom.

40 Antara berikut, yang manakah benar mengenai kesan fotoelektrik?
Which of the following is true about the photoelectric effect?

Kedah2024

A Kesan fotoelektrik berlaku apabila elektron dibebaskan dari permukaan logam yang disinari dengan gelombang elektromagnet pada frekuensi tertentu.
The photoelectric effect occurs when electrons emitted from the metal surface that irradiated with electromagnetic wave at certain frequency.

B Pembebasan elektron dari permukaan logam melalui kesan fotoelektrik tidak berlaku serta-merta.
The emission of electrons from a metal surface by a photoelectric effect is not instantaneous.

C Pembebasan elektron tidak akan berlaku untuk keamatan cahaya yang sangat rendah
The emission of electrons will not occur for very low light intensity.

D Tenaga kinetik fotoelektron bergantung kepada keamatan cahaya.
The kinetic energy of a photoelectron depends on the intensity of light.